Juego de Dardo Decimal en progreso – ¿Qué debo hacer?

Nombre _____

En cada de los siguiente problemas están jugando un juego de dardos de fracciones. Mira al cuadro del juego y contesta las preguntas.

1.

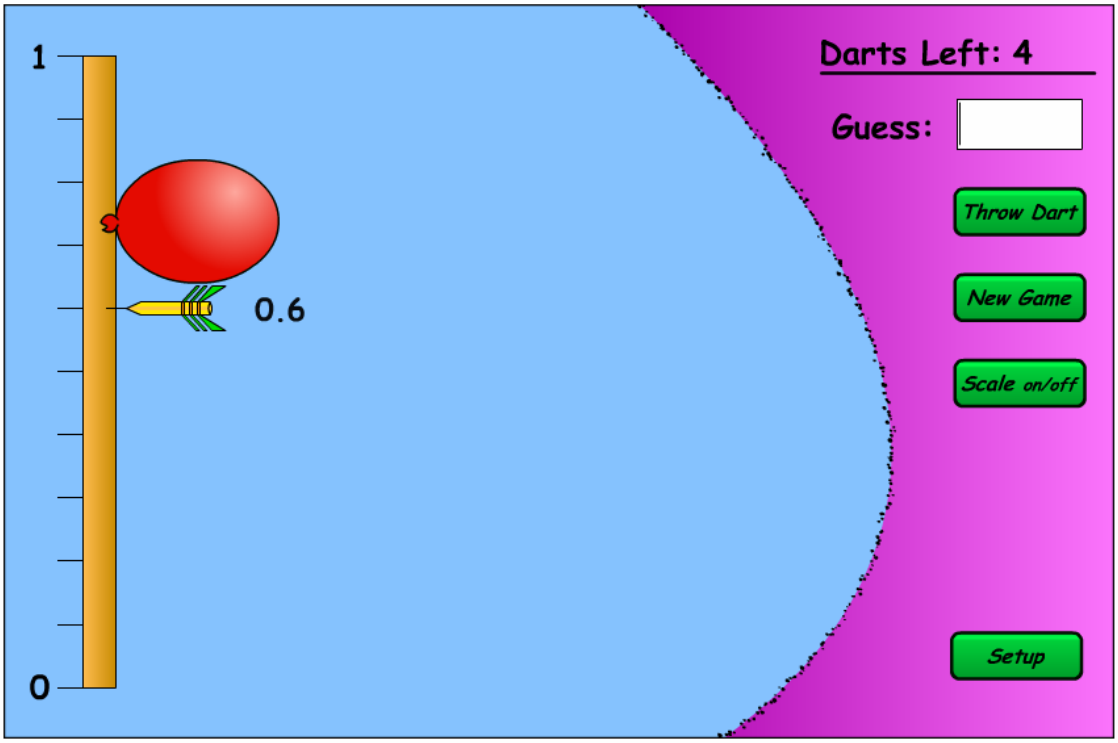

Ya han tirado un dardo…

Para el siguiente dardo, ¿dónde piensas que deberías tirarlo? ¿Por qué?

_____

_____

_____

_____

_____

2.

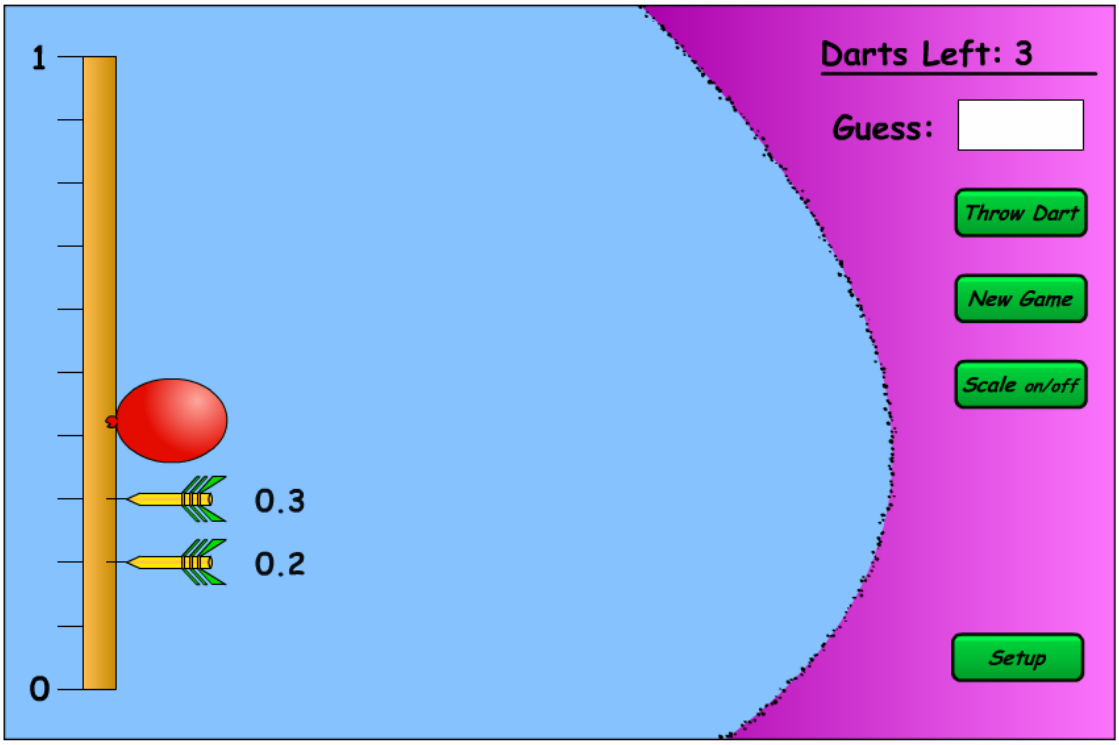

Ya han tirado dos dardos…

Para el siguiente dardo, ¿dónde piensas que deberías tirarlo? ¿Por qué?

3.

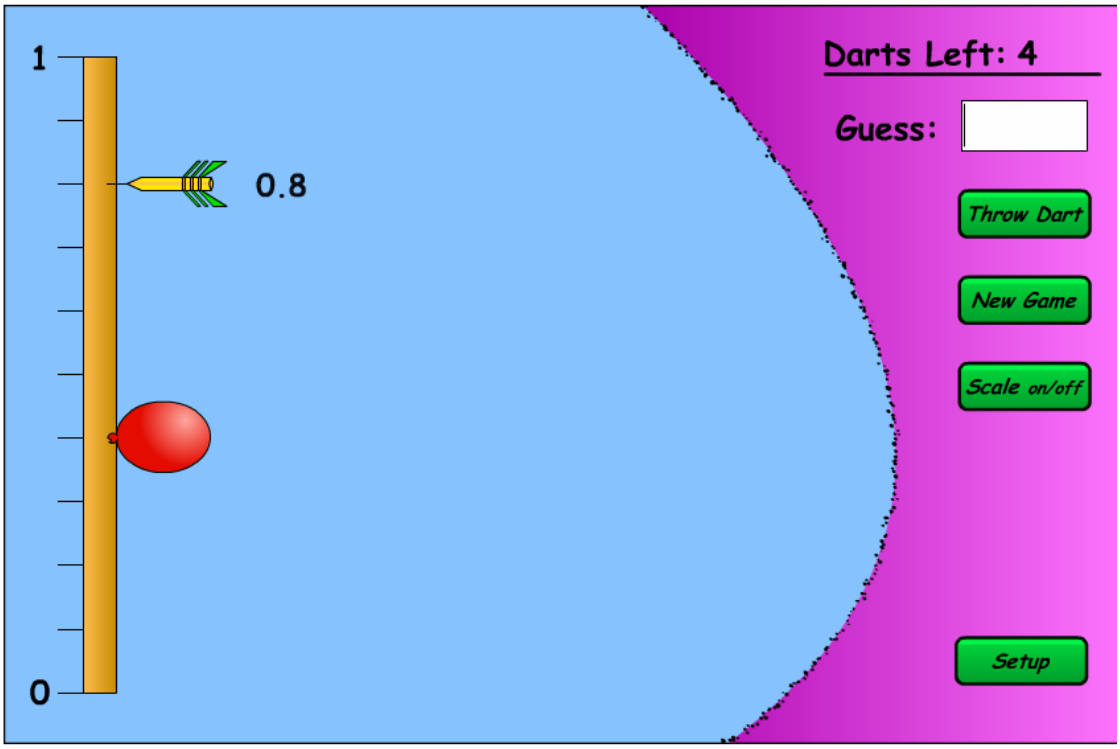

Han tirado un dardo…

Para el siguiente dardo, ¿dónde piensas que deberías tirarlo? ¿Por qué?

4.

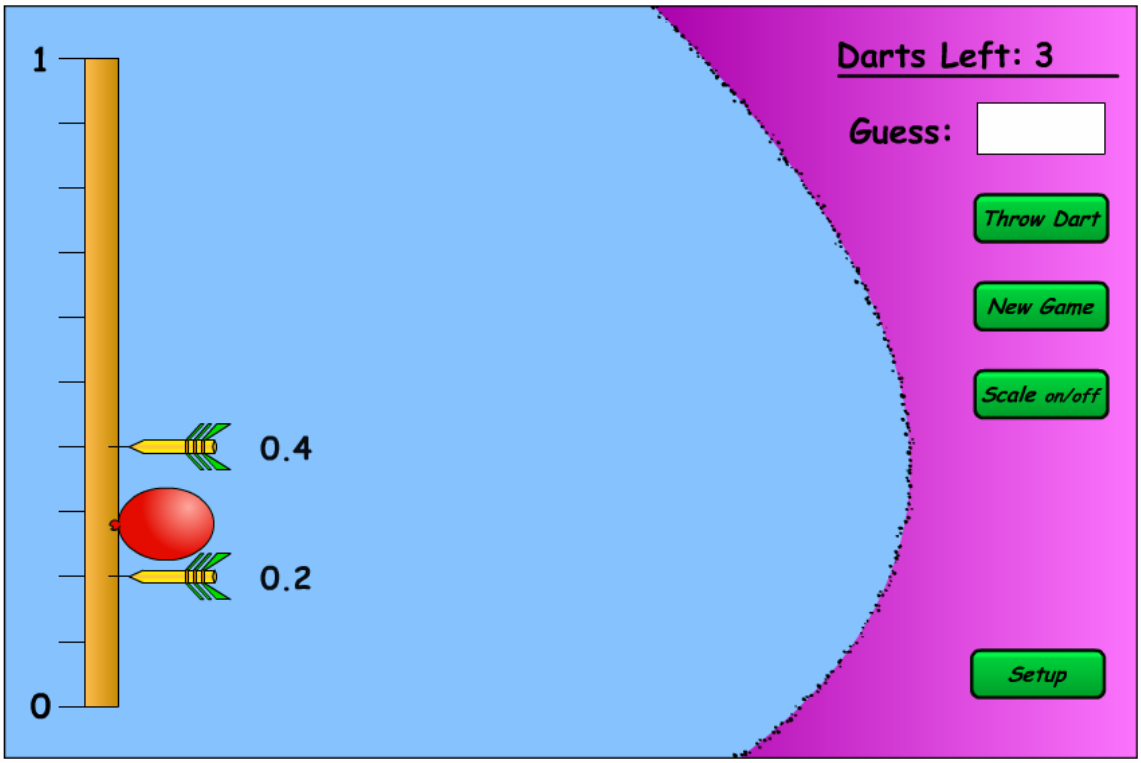

Han tirado dos dardos:

Para el siguiente dardo, ¿dónde piensas que deberías tirarlo? ¿Por qué?

5.

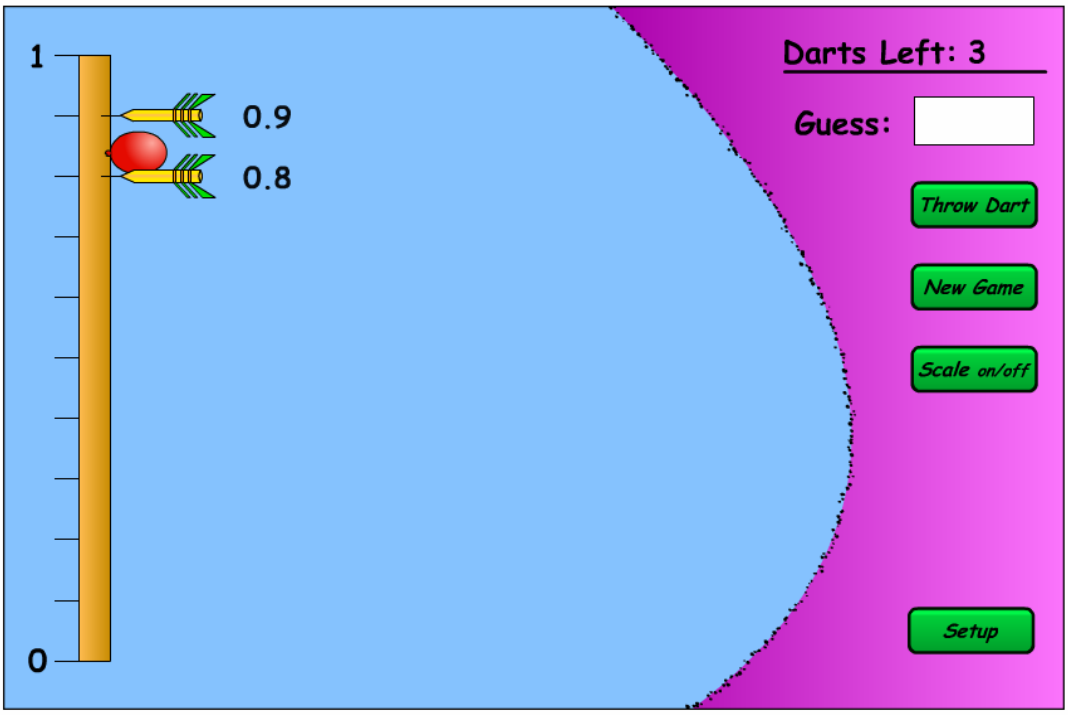

Han tirado dos dardos:

Para el siguiente dardo, ¿dónde piensas que deberías tirarlo? ¿Por qué?

6.

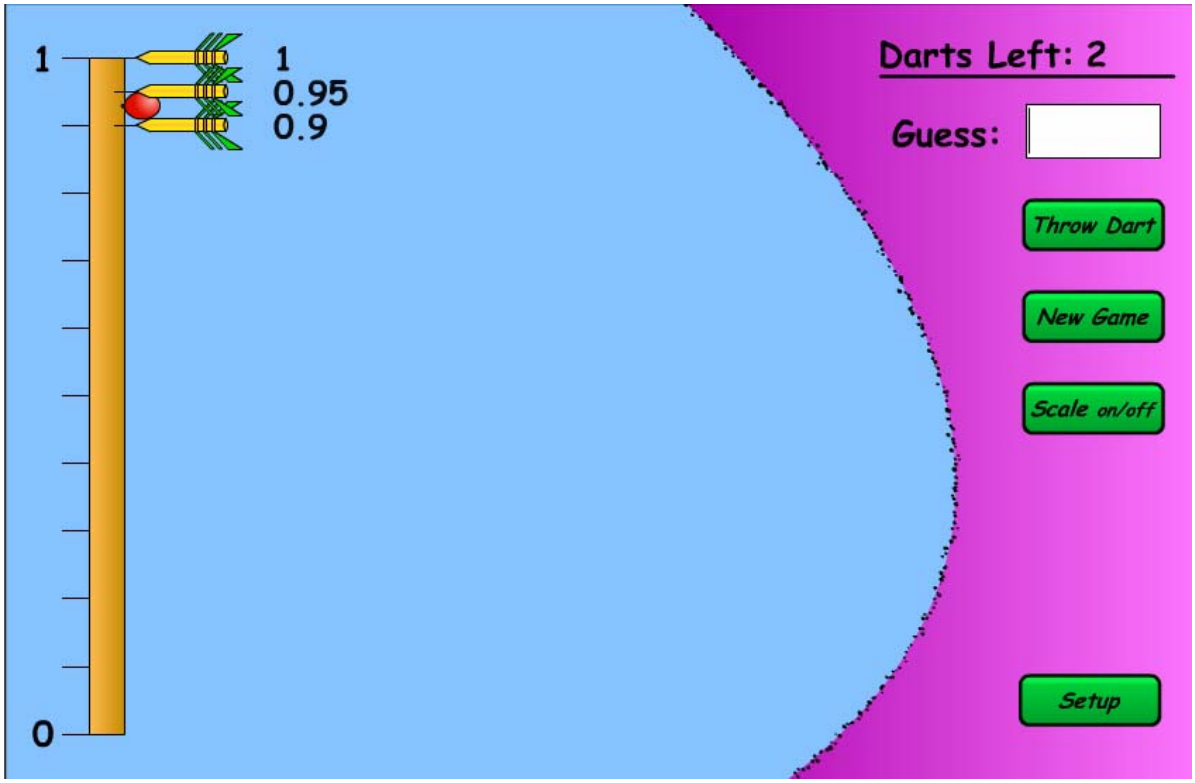

Han tirado tres dardos:

Para el siguiente dardo, ¿dónde piensas que deberías tirarlo? ¿Por qué?